Les polygones : les côtés

Date :

1

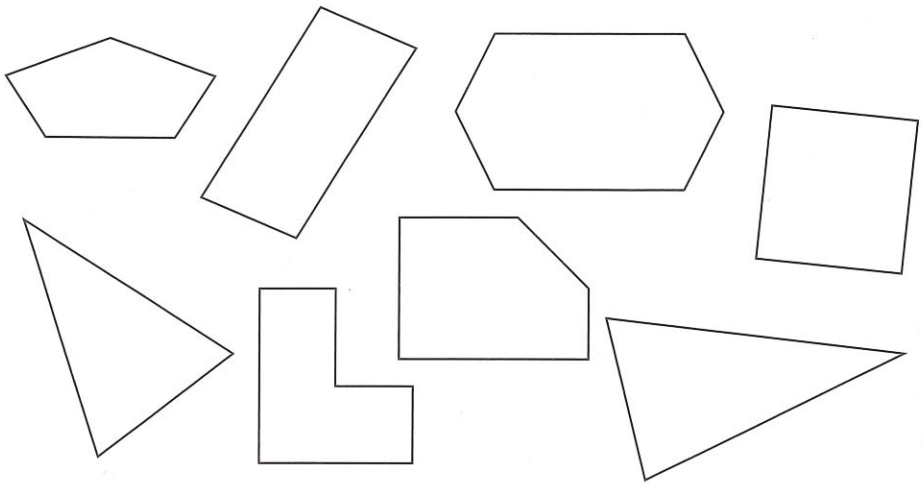

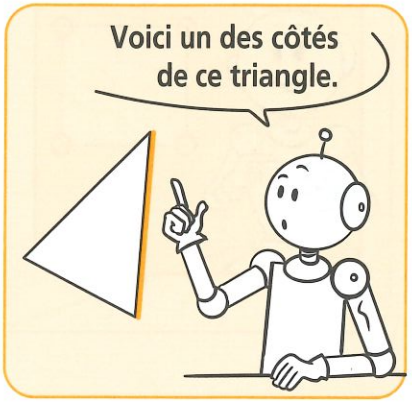

Colorie selon le code couleur.

3 côtés	vert	4 côtés	jaune	5 côtés	bleu	6 côtés	rose

2

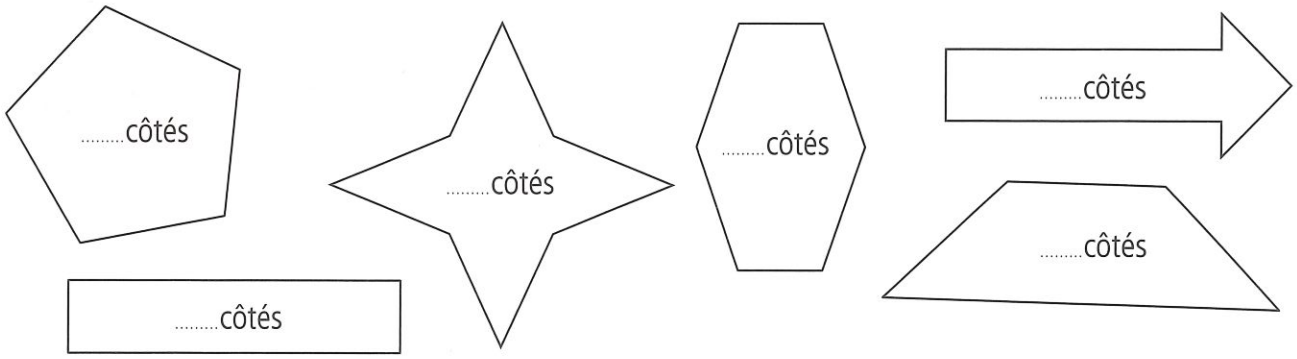

Écris le nombre de côtés dans chaque polygone.

3

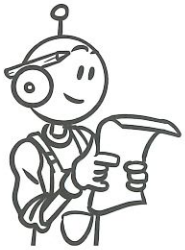

Trace un polygone à 4 côtés.

4

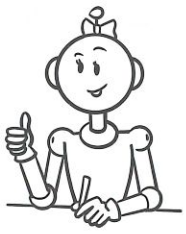

Trace un polygone à 5 côtés.