Géométrie

Trace d'abord tes figures au crayon-papier, quand tu seras sûr(e) de toi, tu repasseras en noir.

Date

Prénom

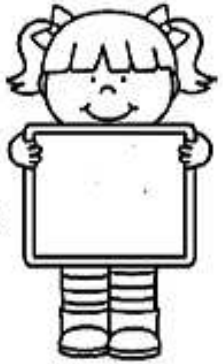

1. Les droites en pointillé servent-elles d'axes de symétrie ?

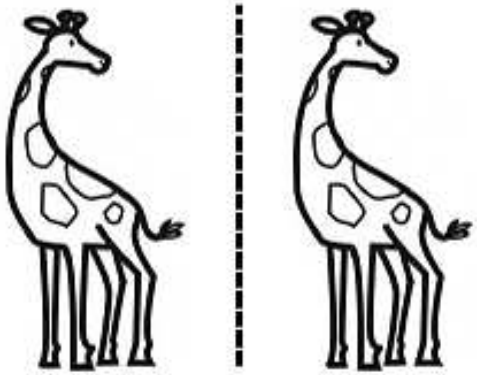

Oui Non

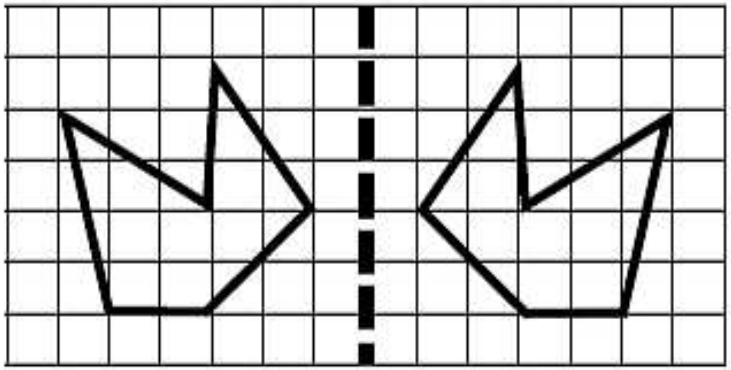

Oui Non

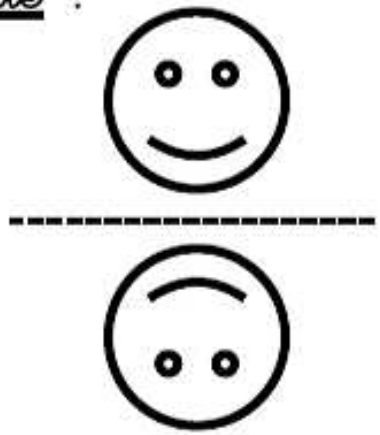

Oui Non

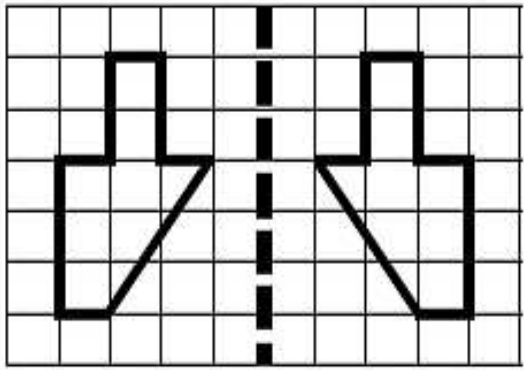

Oui Non

2.

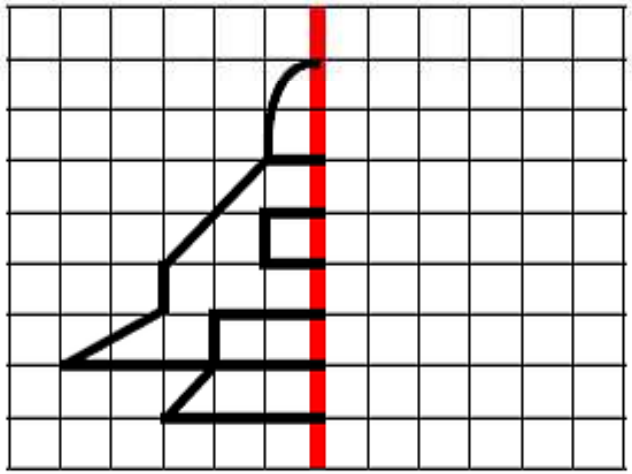

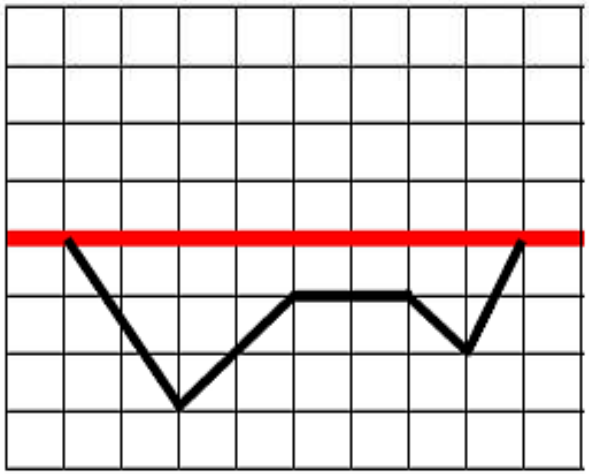

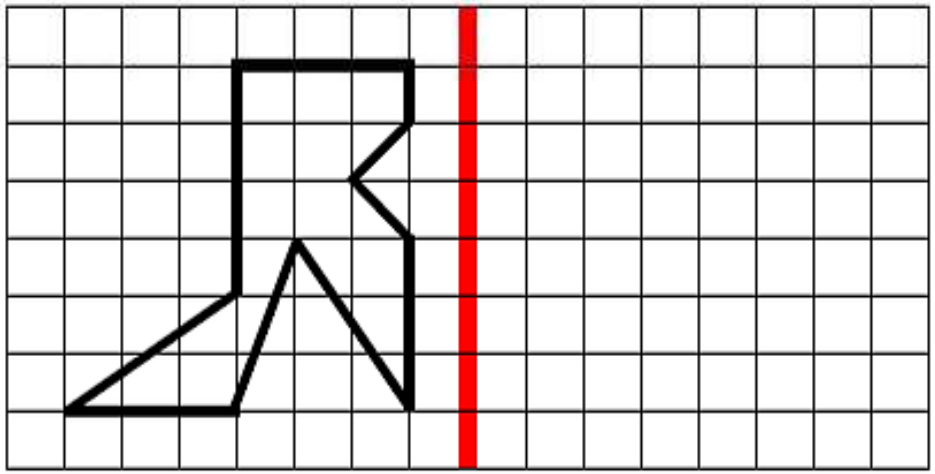

Trace le symétrique de ces figures par rapport à l'axe rouge.